計算問題 お金の計算①

年　月　日　曜日

名前（　　）

問題）次の□の中にお金がいくらあるか数えてみましょう。

①

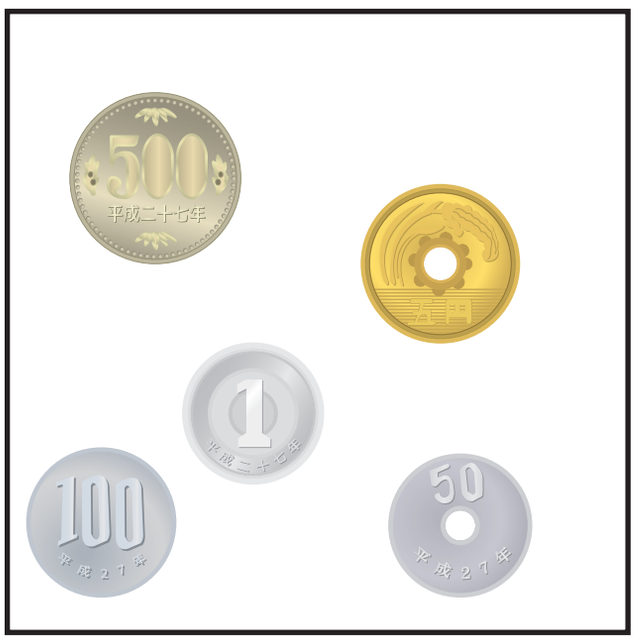

（　656　円）

②

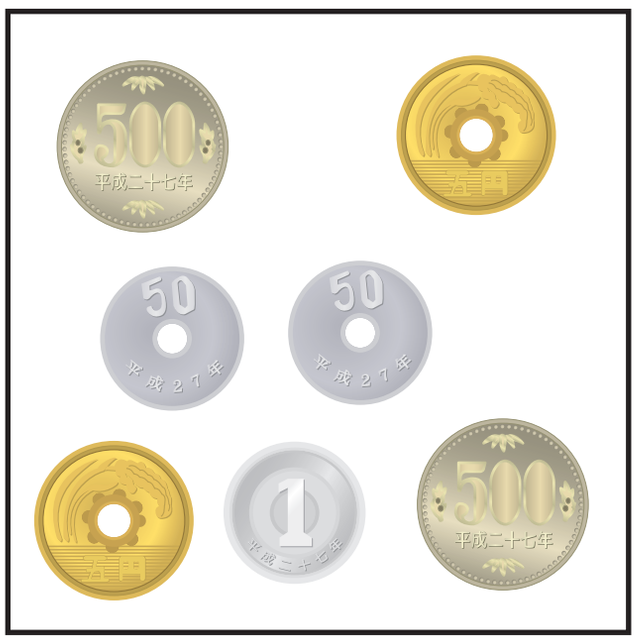

（　1111　円）

③

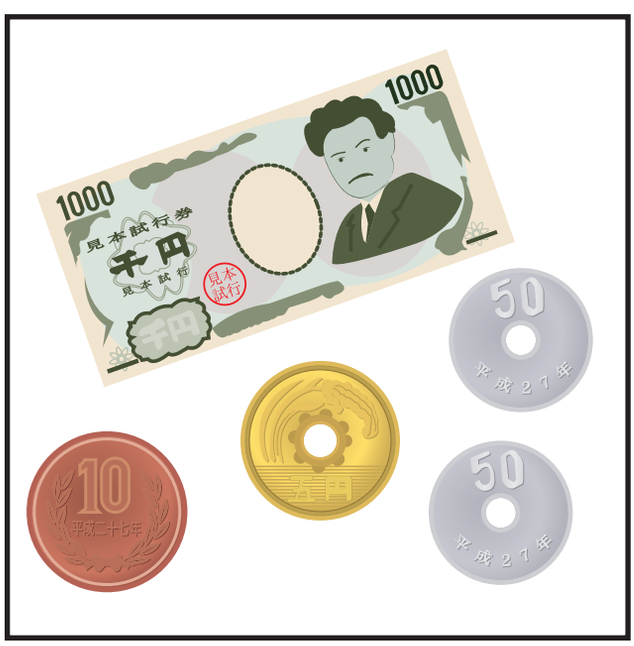

（　1115　円）

④

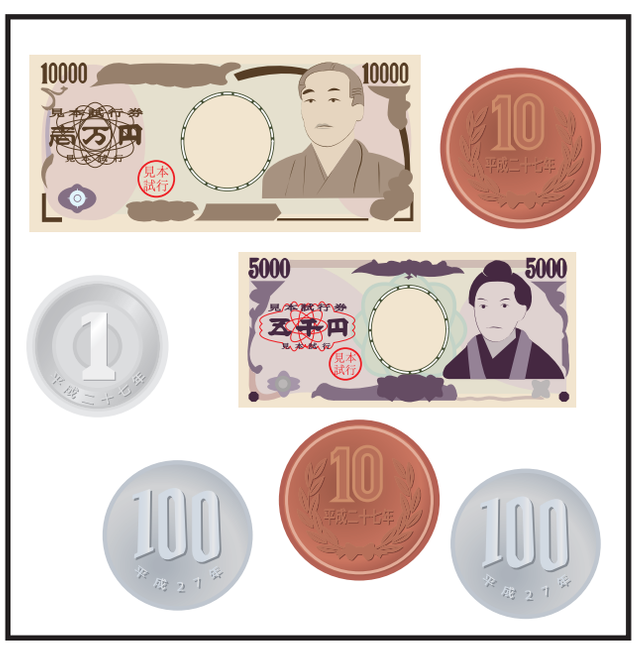

（　15221　円）

介護現場・認知症予防応援サイト
脳トレの効果

OK プリント使用・ダウンロード無料、施設での利用可
NG 他サイトでの再配布・複製・譲渡など不可